ROTEIRO DE ATIVIDADES COMPLEMENTARES DE ESTUDO – COVID 19
13º E 14º ROTEIRO

ESCOLA MUNICIPAL MARIA DO CARMO CAMPOS

PROFESSOR: ROSALINA **TURMA: EJA ETAPA II**

COMPONENTES CURRICULARES: LÍNGUA PORTUGUESA – MATEMÁTICA – ESTUDO DA SOCIEDADE E DA NATUREZA.

PERÍODO DE REALIZAÇÃO: 17 A 28 DE AGOSTO DE 2020.

Alunos,

Vocês estão recebendo as **Atividades Complementares de Estudo para o período de isolamento-COVID 19**. Necessito muito de sua participação para que essas atividades sejam realizadas. Vocês precisam organizar um tempo, em casa, para a realização das atividades e para que possam estudar com tranquilidade.

No roteiro a seguir estão as atividades e todas as orientações para sua execução. Tudo está descrito de forma simples. Mas se houver alguma dúvida podem entrar em contato comigo pelo *Whatsapp*, estarei à disposição para ajudar.

Você terá o período de 17 a 28/08 para concluir essas atividades.

Cuidem-se e cuidem de sua família. Em breve tudo estará bem.

VÍDEO OU ÁUDIO DO PROFESSSOR	Ouvir o áudio ou vídeo explicativo do professor Assistir as vídeo aulas Paraná Município pelo Yutube
O QUE VAMOS ESTUDAR?	LÍNGUA PORTUGUESA: Texto narrativo, sentido do texto, tirinha, palavras primitivas e derivadas, dígrafo consonantal: CH, produção de palavras e frases. ESTUDO DA SOCIEDADE E DA NATUREZA: Cultura da cana de açúcar, o clima e os tipos de vegetação no Brasil. (Pantanal, mangues e zona de cocais. MATEMÁTICA: ter noções de divisão através de desenhos e operações simples. Resolver atividades envolvendo dobro, metade e triplo.
PARA QUE VAMOS ESTUDAR ESSES CONTEÚDOS?	• Desenvolver a leitura, escrita e interpretação; • Reconhecer os gêneros textuais narrativo e tirinha; • Identificar o uso do dígrafo consonantal: CH; • Reconhecer a importância de alimentos originados da cana de açúcar. • Identificar alguns tipos de vegetação do Brasil. • Reconhecer palavras primitivas e derivadas. • Conhecer alguns meios de comunicação; • Desenvolver o conhecimento sobre multiplicação e divisão; • Ter noções de metade dobro e triplo;

COMO VAMOS ESTUDAR OS CONTEÚDOS?	❖ Com ajuda de algum familiar; ❖ Organize seus estudos; ❖ Em seu caderno escreva o cabeçalho e coloque a data em que irá realizar as atividades.
COMO VAMOS REGISTRAR O QUE APRENDEMOS?	• Lendo e interpretando; • Completando palavras; • Realizando as atividades;

ASSISTA AS VÍDEOAULAS PELA TELEVISÃO CANAL 52 OU 53 TODOS OS DIAS:

19:00 horas às 19:45
19:45 horas às 20:30
20:30 horas às 21:00

ou pelo Youtube

➞ Digita: YouTube canal TV escola Curitiba ➞ quando abre a página, clica em vídeos, daí aparece todos os vídeos disponibilizados.

Grata pela compreensão!!

ESCOLA MUNICIPAL MARIA DO CARMO CAMPOS.
ROLÂNDIA, 17 DE AGOSTO DE 2020.
SEGUNDA-FEIRA

LÍNGUA PORTUGUESA

ENTENDA SOBRE OS SUBSTANTIVOS PRIMITIVOS E DERIVADOS:

PRIMITIVOS
QUANDO NÃO DERIVAM DE OUTRA PALAVRA DA LÍNGUA PORTUGUESA.

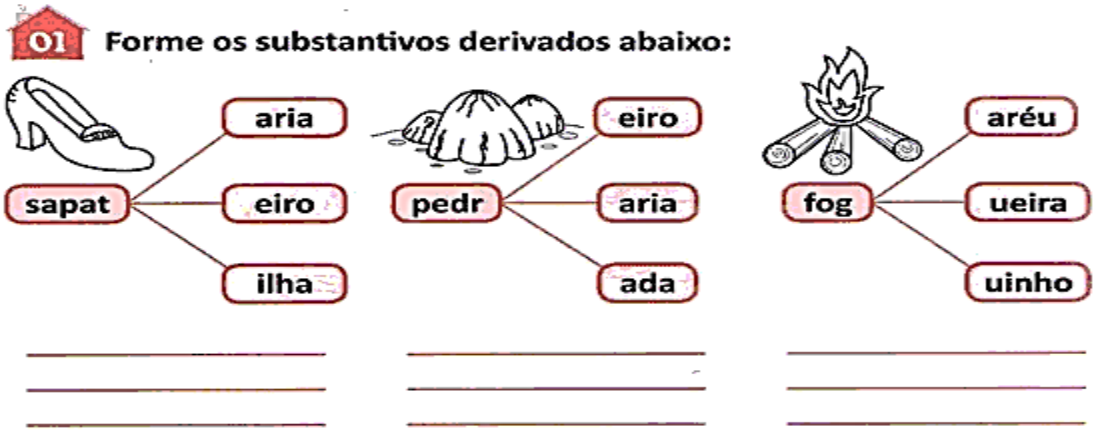

PEDRA, FERRO, PORTA...

DERIVADOS
QUANDO DERIVAM DE OUTRA PALAVRA DA LÍNGUA PORTUGUESA.

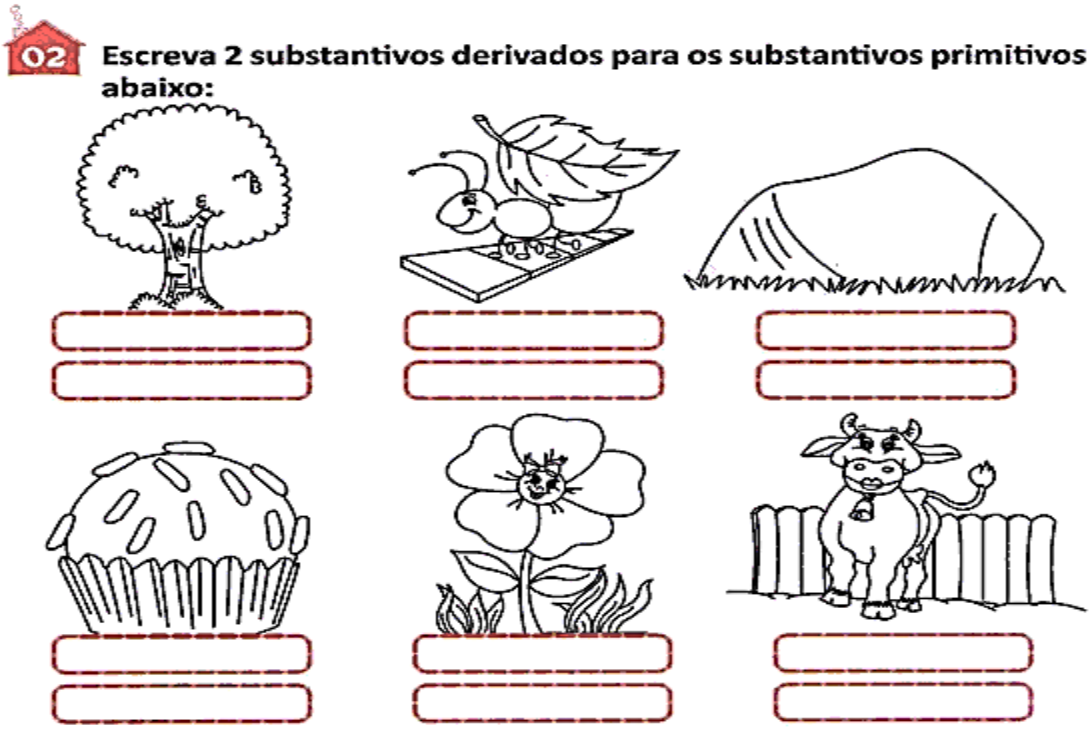

PEDREIRA, PEDREIRO, FERREIRO, PORTARIA...

Substantivos: Primitivo e Derivado

1-Classifique as palavras abaixo em: substantivo primitivo ou substantivo derivado.

jornal- substantivo primitivo
pedregulho-
fogo-
avião-
livraria-
jornalista-
dente-

2-Escreva 1 substantivo derivado para cada substantivo primitivo.
carta- carteito
pão-_____
pedra-_____
folha-_____
grama-_____
peixe-_____

ESCOLA MUNICIPAL MARIA DO CARMO CAMPOS
ROLÂNDIA, 18 DE AGOSTO DE 2020.
TERÇA-FEIRA

MATEMÁTICA / LÍNGUA PORTUGUESA

DÊ O DOBRO E O TRIPLO DE CADA NÚMERO.

	DOBRO	TRIPLO
6		
2		
10		
5		
8		

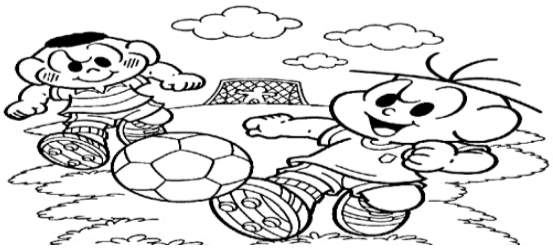

RESOLVA AS DIVISÕES:

57 | 5 174 | 2 91 | 9 223 | 9

26 | 9 447 | 8 64 | 7 467 | 9

38 | 7 15 | 3

Substantivo primitivo e derivado
Na língua portuguesa existem substantivos que dão origem a outras palavras. Veja:

substantivo primitivo

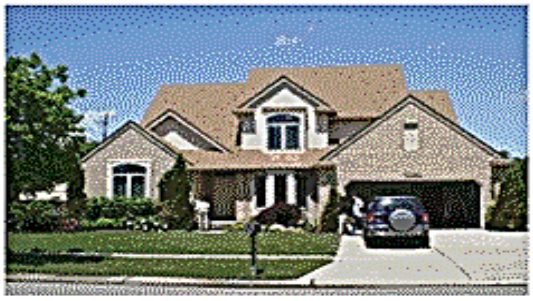

casa

substantivo derivado

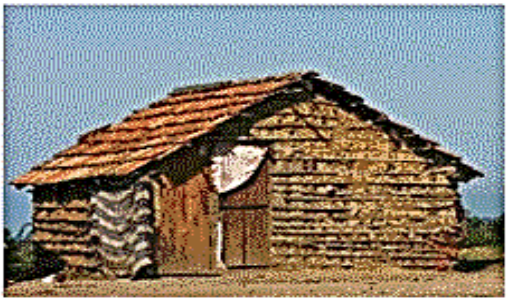

casebre

Substantivo primitivo-> dá origem a outra palavrada língua portuguesa.
Substantivo derivado-> origina-se de outra palavra da língua portuguesa.

1- Leia os substantivos a seguir e circule apenas o substantivos primitivos:

jornaleiro - fogueira - relógio - jornalista - avião - padaria - chuveiro - jorna

aviador - padeiro - relojoaria - fogo - pão - chuva - foguinho

2- Escreva um substantivo derivado para cada subtantivo primitivo apresentado:

a) filho : _____ b) sorvete: _____
c) pedra: _____ d) mar : _____

3- Forme uma frase utilizando substantivos primitivo e derivado.

_____
_____

ESCOLA MUNICIPAL MARIA DO CARMO CAMPOS
ROLÂNDIA, 19 DE AGOSTO DE 2020.
QUARTA-FEIRA

COMPONENTE CURRICULAR: ARTE

O QUE VOCÊ VAI ESTUDAR?

- **MATERIALIDADES:** JOGOS MUSICAIS: BRINCADEIRAS CANTADAS
- **MATRIZES EST. CULT.:** RECONHECIMENTO DE DISTINTAS MATRIZES ESTÉTICAS E CULTURAIS
- **ELEMENTOS DA LING. MUSICAL:** ALTURA, MELODIA E NOTAS MUSICAIS.

PARA QUE VAMOS ESTUDAR ESSES CONTEÚDOS?

- CANTAR MÚSICAS E EXECUTAR JOGOS E BRINCADEIRAS CANTADAS DO REPERTÓRIO MUSICAL BRASILEIRO, IDENTIFICANDO O GÊNERO MUSICAL CANTIGA FOLCLÓRICA, PERCEBENDO A DIVERSIDADE EXISTENTE;
- RECONHECER E ANALISAR A INFLUÊNCIA DE DISTINTAS MATRIZES ESTÉTICAS E CULTURAIS DAS ARTES VISUAIS NAS MANIFESTAÇÕES ARTÍSTICAS DAS CULTURAS LOCAIS, REGIONAIS E NACIONAIS;
- PERCEBER E EXPLORAR O ELEMENTO ALTURA (GRAVE E AGUDO) E NOTAS MUSICAIS, POR MEIO DE JOGOS, BRINCADEIRAS, CANÇÕES E PRÁTICAS DIVERSAS DE COMPOSIÇÃO/CRIAÇÃO, EXECUÇÃO E APRECIAÇÃO MUSICAL.

COMO VAMOS ESTUDAR OS CONTEÚDOS?

- ORGANIZANDO OS ESTUDOS, ASSISTINDO AOS VÍDEOS EXPLICATIVOS DA PROFESSORA, FAZENDO AS ATIVIDADES E, COMPLEMENTANDO A APRENDIZAGEM COM AS VIDEOAULAS PARANÁ MUNICÍPIOS (SE PUDER), PELO LINK: https://youtu.be/qnpFziVzL_w

ROLÂNDIA, 19 DE AGOSTO DE 2020.
QUARTA-FEIRA

COMPONENTE CURRICULAR: EDUCAÇÃO FÍSICA

1-O que vamos aprender: GINÁSTICA GERAL E O RECONHECIMENTO DO CORPO.

2- Para que vamos estudar esses conteúdos: PARTICIPAR DA GINÁSTICA GERAL, IDENTIFICANDO E VIVENCIANDO AS POTENCIALIDADES E OS LIMITES DO CORPO (PR.EF12EF09.a.1.09)

3- Como vamos estudar esse conteúdo?

HOJE IREMOS APRENDER O MOVIMENTO DA PONTE, REALIZANDO-O NA POSIÇÃO EM PÉ.

SIGA O VÍDEO OU AS INSTRUÇÕES ABAIXO:

https://www.youtube.com/watch?v=YyzyKwqwIqc&t

1- AQUECIMENTO:

INICIE EM PÉ

- MÃOS NA CINTURA, PERNAS AFASTADAS, GIRE O QUADRIL CINCO VEZES PARA CADA LADO.
- FAÇA O MESMO MOVIMENTO, SÓ QUE COM OS BRAÇOS ESTENDIDOS, FAZENDO UM MOVIMENTO CIRCULAR COM OS BRAÇOS.

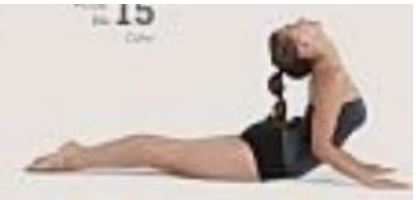

DEITE DE BARRIGA PARA BAIXO

- APOIE AS MÃOS NO CHÃO E LEVANTE O TRONCO.
- MESMO MOVIMENTO ACIMA, LEVANDO OS PÉS NA DIREÇÃO DA CABEÇA.

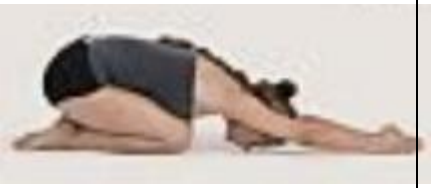

AJOELHE NO CHÃO

- SENTE SOBRE OS PÉS E ESTENDA OS BRAÇOS PARA FRENTE.
- AJOELHE E LEVE OS BRAÇOS PARA TRÁS, ATÉ ENCOSTAR NOS PÉS.

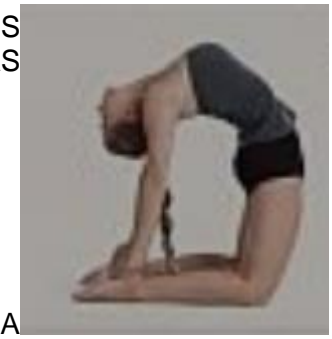

- AGORA FAÇA UM VAI E VEM: DE JOELHOS NO CHÃO, BRAÇOS ESTENDIDOS PARA CIMA, VÁ PARA TRÁS, TENTE ENCOSTAR AS MÃOS NOS PÉS E VOLTE. FAÇA VÁRIAS VEZES.

EM PÉ: FIQUE DE COSTAS PARA UMA PAREDE, E TENTE REALIZAR A PONTE PARTINDO DA POSIÇÃO EM PÉ. PEÇA PARA ALGUÉM TE AJUDAR, TE APOIANDO, SEGURANDO SUAS COSTAS.

VAMOS RELAXAR AS COSTAS AGORA:

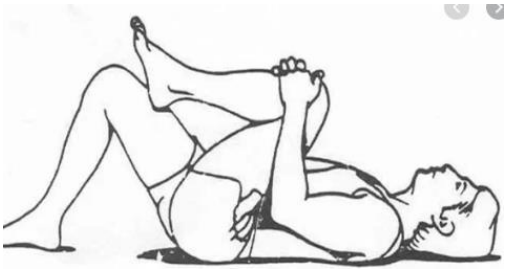

-ABRAÇE UMA PEERNA DE CADA VEZ, CONTANDO ATÉ DEZ. DEPOIS ABRACE AS DUAS.

4- **DE QUE FORMA VAMOS REGISTRAR O QUE APRENDEMOS?**

NO CADERNO: O ALUNO DEVERÁ COLOCAR A DATA, ESCREVER ATIVIDADE DE EDUCAÇÃO FÍSICA, COLOCAR O TÍTULO: GINÁSTICA E FAZER UM DESENHO DO MOVIMENTO APRENDIDO NA AULA DE HOJE, TANTO NO CADERNO QUANTO NA FOLHA IMPRESSA.

NÃO ESQUEÇA DE DAR UM OK OU ENVIAR UMA FOTO PARA O WHATSAPP DO(A) PROFESSOR(A) DE EDUCAÇÃO FÍSICA.

BOA AULA

ROLÂNDIA, 19 DE AGOSTO DE 2020.
QUARTA-FEIRA

COMPONENTE CURRICULAR: LÍNGUA INGLESA

PERÍODO DE REALIZAÇÃO: 17 a 21 de Agosto

OUÇA O ÁUDIO OU VÍDEO DA PROFESSORA PARA ENTENDER COMO REALIZAR A ATIVIDADE.

O QUE VAMOS ESTUDAR?

LÍNGUA INGLESA: NÚMEROS DE 1 A 20 / ALIMENTOS DO CAFÉ DA MANHÃ

PARA QUE VAMOS ESTUDAR ESSES CONTEÚDOS?
- CONHECER E COMPREENDER, COM APOIO DO (A) PROFESSOR (A), O SIGNIFICADO DE PALAVRAS QUE NOMEIAM OS NÚMEROS DE 1 A 20 EM INGLÊS JUNTAMENTE AOS NOMES DE ALIMENTOS DO CAFÉ DA MANHÃ.

COMO VAMOS ESTUDAR OS CONTEÚDOS?
- ORGANIZE SEUS ESTUDOS!
- EM SEU CADERNO COLOQUE A DATA EM QUE IRÁ REALIZAR AS ATIVIDADES!

(DATE: JUNE/____/2020)

- ASSISTIR AO VÍDEO DA PROFESSORA.

- REPETIR AS PALAVRAS QUE A PROFESSORA DISSER.

COMO VAMOS REGISTRAR O QUE APRENDEMOS?
NO CADERNO DE CASA COLOQUE A DATA E REALIZE AS ATIVIDADES PROPOSTAS:
1) COMPLETE OS NÚMEROS EM INGLÊS.
2) COPIE O RESULTADO DA QUANTIDADE DE ALIMENTOS DO CAFÉ DA MANHÃ EM INGLÊS.

1)LEIA OS NÚMEROS:

1 ONE	2 TWO	3 THREE	4 FOUR
5 FIVE	6 SIX	7 SEVEN	8 EIGHT
9 NINE	10 TEN	11 ELEVEN	12 TWELVE
13 THIRTEEN	14 FOURTEEN	15 FIFTEEN	16 SIXTEEN
17 SEVENTEEN	18 EIGHTEEN	19 NINETEEN	20 TWENTY

2)COMPLETE:

1 ONE	2 TWO
3 THREE	4
5	6
7	8
9	1O

3)

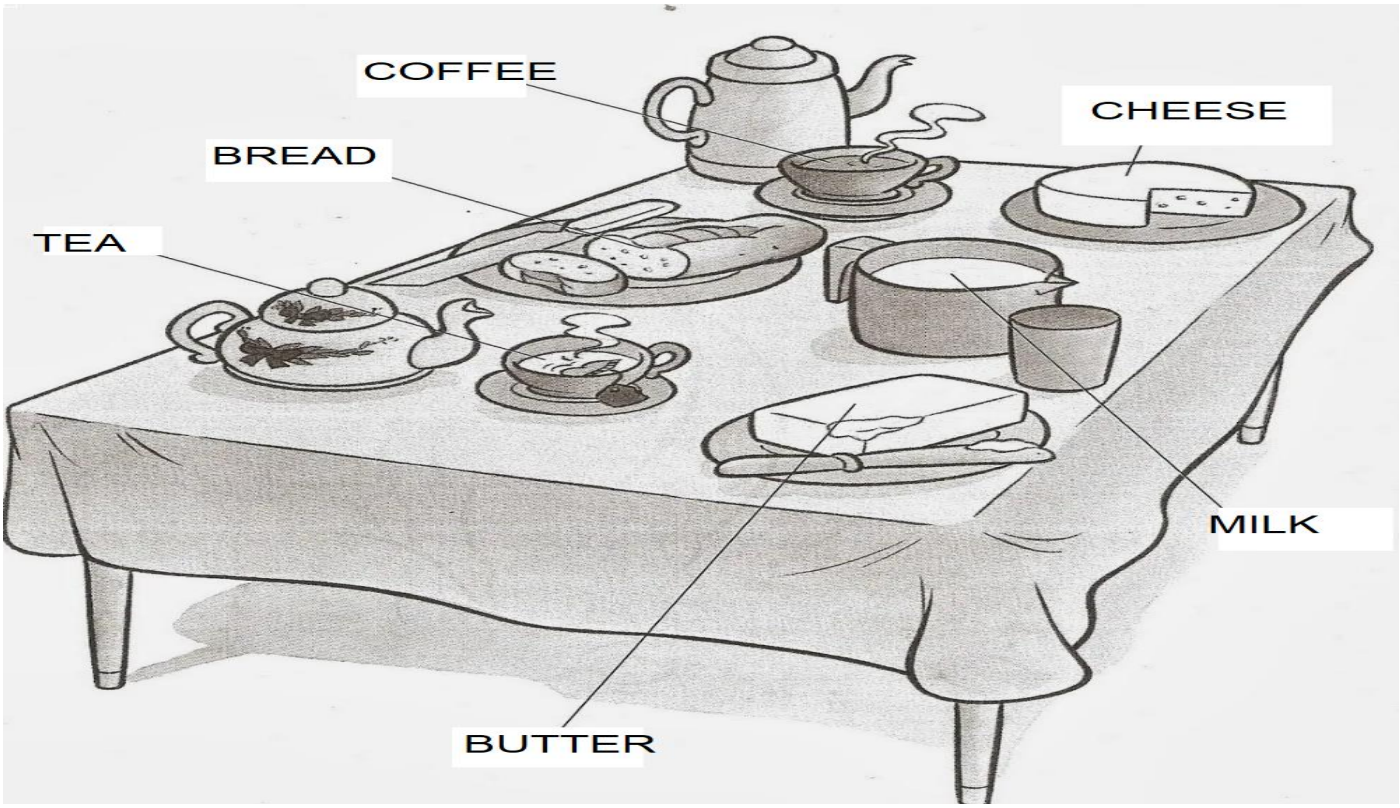

QUANTOS ALIMENTOS TEM PARA O CAFÉ DA MANHÃ EM CIMA DA MESA? COPIE O RESULTADO:

11
ELEVEN

19
NINETEEN

6
SIX

ESCOLA MUNICIPAL MARIA DO CARMO CAMPOS
ROLÂNDIA, 20 DE AGOSTO DE 2020.
QUINTA-FEIRA

LÍNGUA PORTUGUESA

TRABALHANDO COM TIRINHAS

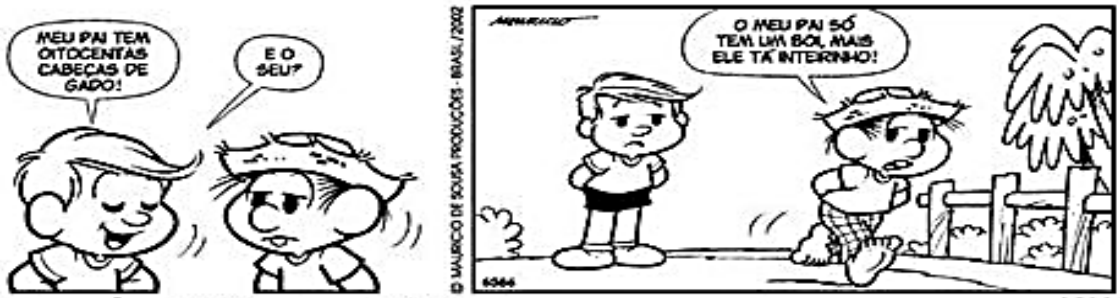

Copyright © 2002 Mauricio de Sousa Produções Ltda. Todos os direitos reservados. 6586

1- Este gênero textual é:

- ☐ carta
- ☐ tirinha
- ☐ receita
- ☐ fábula

2- Onde acontece a cena em que o Chico Bento está?

- ☐ Na esquina da rua
- ☐ Numa pracinha
- ☐ Dentro de casa
- ☐ Num sítio

3- O animal que está em questão neste diálogo é o

- ☐ macaco
- ☐ boi
- ☐ cavalo

4- O assunto principal do texto é:

- ☐ um passeio no sítio.
- ☐ falta de conhecimento sobre o assunto de gado.
- ☐ boi sem cabeça.
- ☐ o exibimento do menino.

www.misturadealegria.blogspot.com

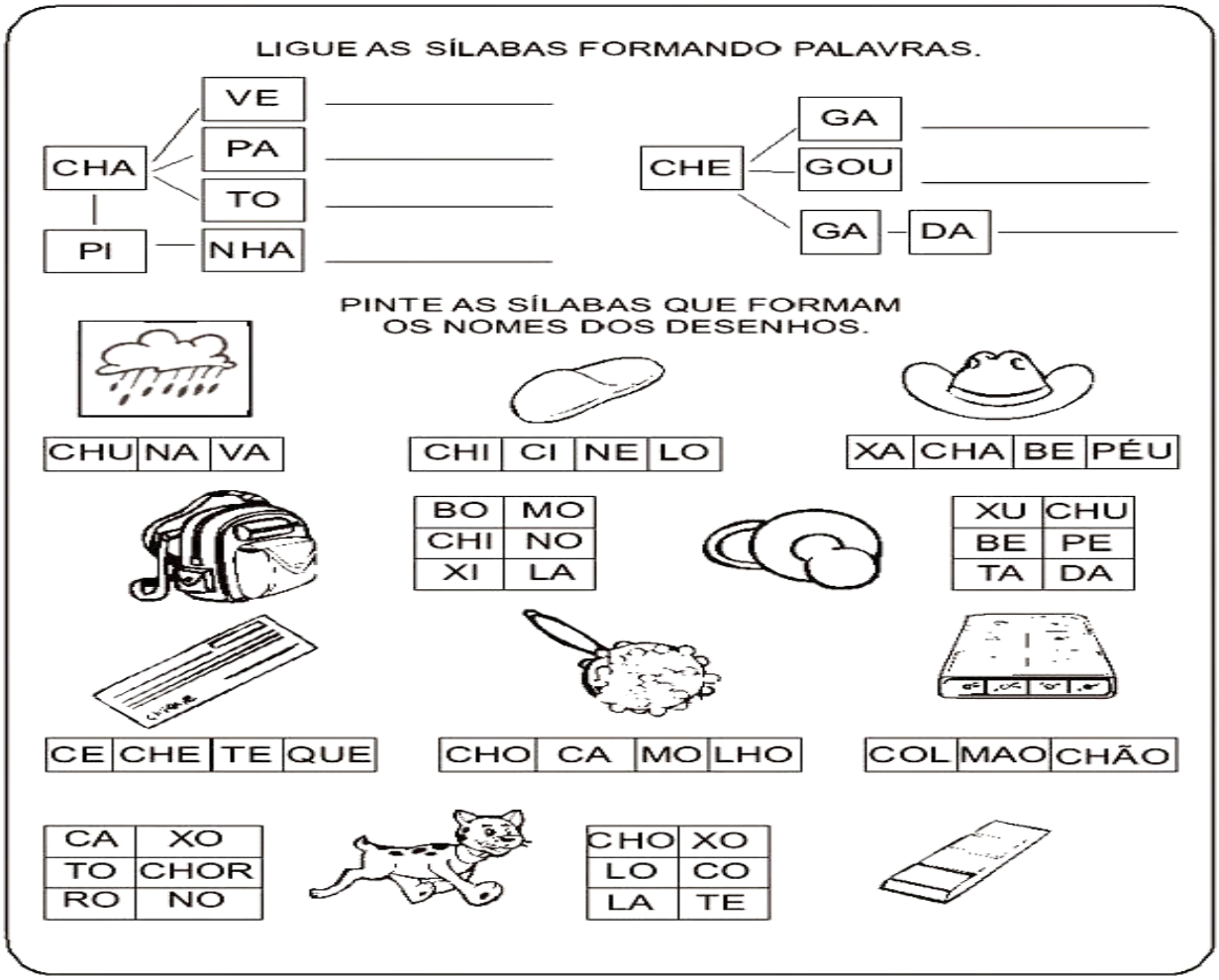

MOSTRE QUE VOCÊ É CRAQUE:

ESCOLA MUNICIPAL MARIA DO CARMO CAMPOS
ROLÂNDIA, 21 DE AGOSTO DE 2020.
SEXTA-FEIRA

ESTUDOS DA NATUREZA E SOCIEDADE

Vegetação do Brasil

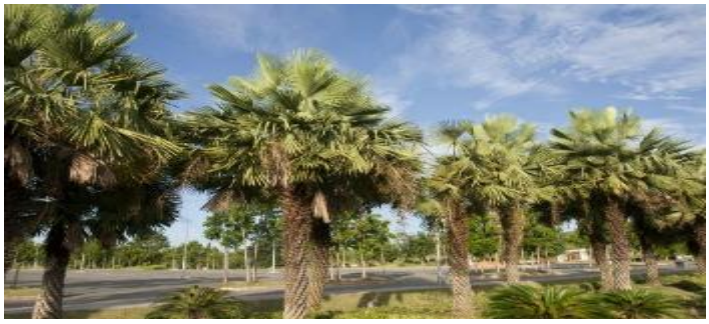

Mata dos Cocais
A Mata dos Cocais localiza-se entre os estados do Maranhão, Piauí e Tocantins.

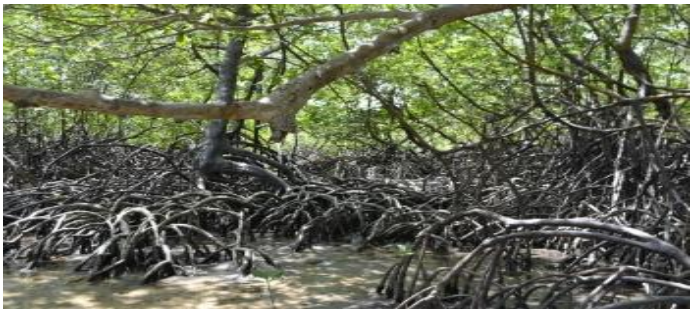

Mangue
Trata-se de um tipo de vegetação litorânea, que surge em regiões alagadiças, e onde o clima é tropical e subtropical.

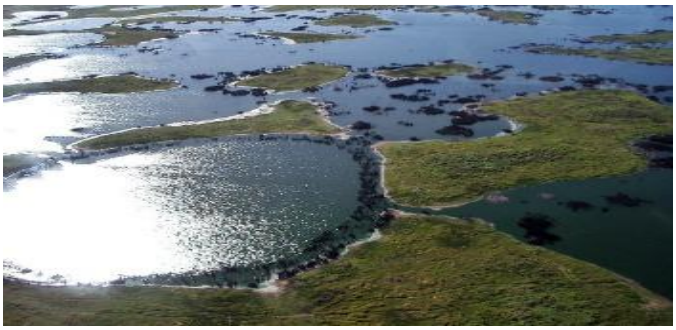

Pantanal
A área do Pantanal compreende parte dos estados do Mato Grosso e do Mato Grosso do Sul, chegando ao Paraguai.

ESCREVA O NOME DE 3 VEGETAÇÕES DO BRASIL:

_____

_____

_____

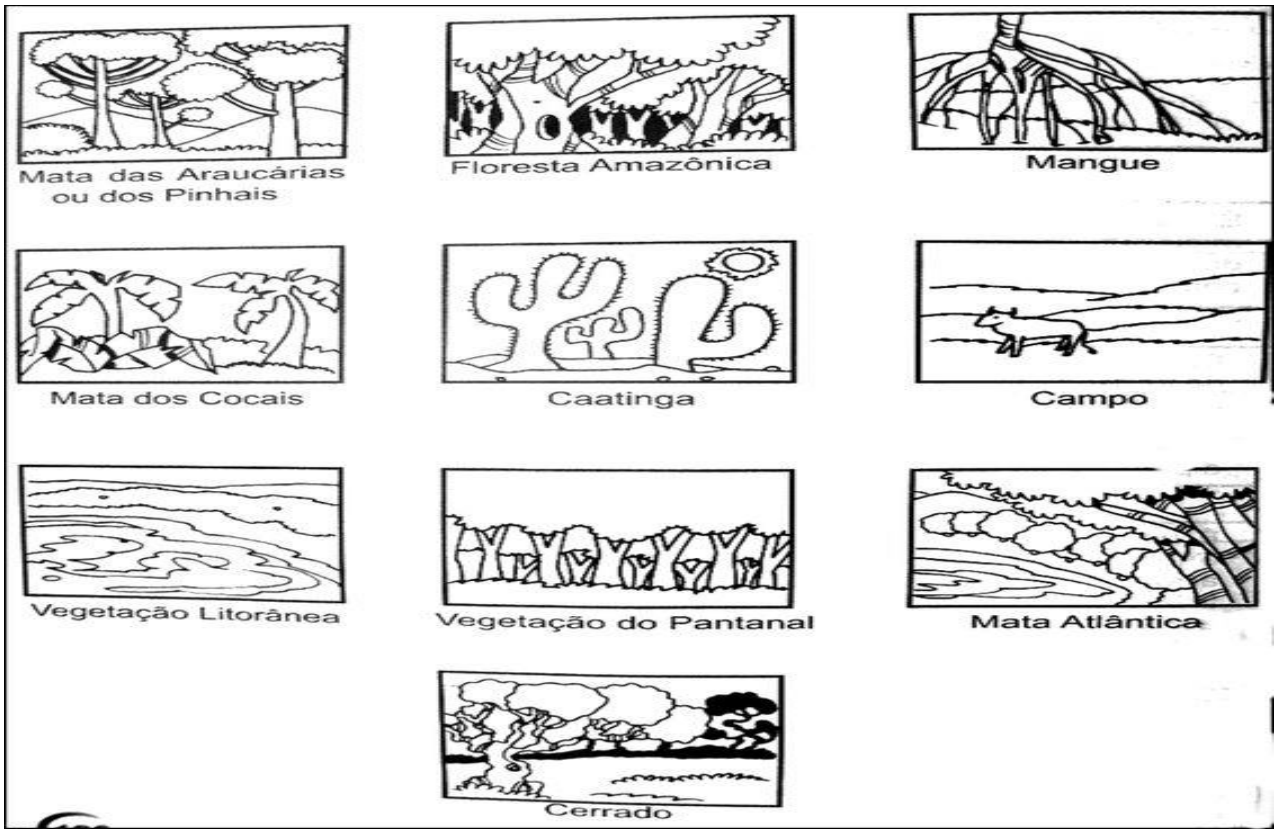

PARA VOCÊ COLORIR:

ATIVIDADES DE MATEMÁTICA

1) COMPLETE PARA CALCULAR O TOTAL

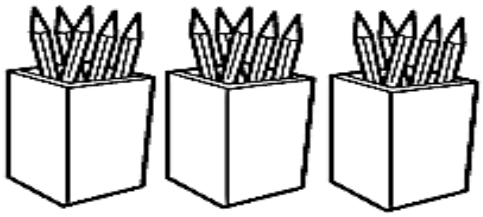

A. QUANTOS LÁPIS TEM NO TOTAL?

ADIÇÃO: ☐ + ☐ + ☐ = ☐

MULTIPLICAÇÃO: ☐ x ☐ = ☐

TOTAL DE LÁPIS: ☐

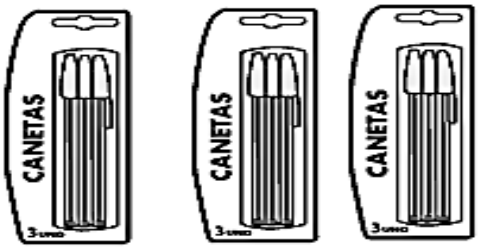

B. QUANTAS CANETAS TEM NO TOTAL?

ADIÇÃO: ☐ + ☐ + ☐ = ☐

MULTIPLICAÇÃO: ☐ x ☐ = ☐

TOTAL DE LÁPIS: ☐

2)

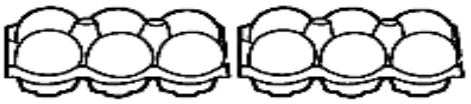

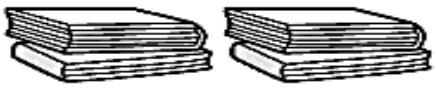

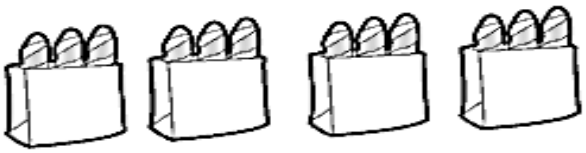

LIGUE CADA MULTIPLICAÇÃO COM A FIGURA CORRESPONDENTE

4 X 3 •

2 X 2 •

6 X 2 •

ESCOLA MUNICIPAL MARIA DO CARMO CAMPOS.
ROLÂNDIA, 24 DE AGOSTO DE 2020.
SEGUNDA-FEIRA

LÍNGUA PORTUGUESA

Revisão dos substantivos

1. Complete o quadro com substantivos derivados.

Substantivo primitivo	Substantivo derivado
manga	
motor	
jardim	

2. Descubra a palavra intrusa em cada grupo e justifique a sua resposta.

girassol vaivém planalto chuva

_____

sobremesa escova pente sabonete

_____

água-viva cachorro olho de sogra varapau

_____

3.

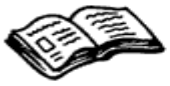

Circule os substantivos de azul e ligue-os à classificação.

Fui à padaria e comprei pão, mortadela e queijo.

primitivo derivado comum

DERIVANDO

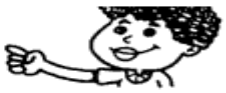

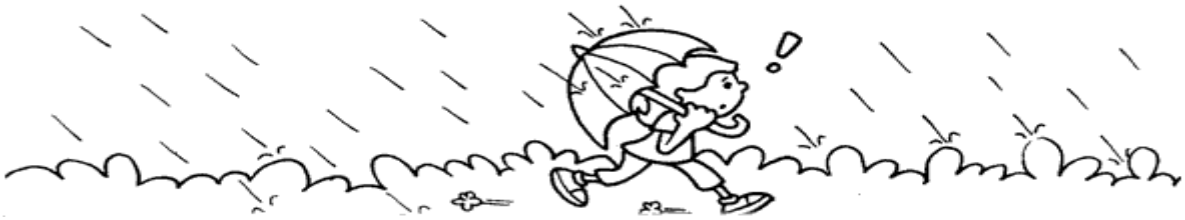

Escreva dois substantivos derivados para cada sustantivo primitivo abaixo.

Chuva	→		
Livro	→		
Pedra	→		
Tinta	→		
Papel	→		
Porta	→		
Ferro	→		
Casa	→		

ESCOLA MUNICIPAL MARIA DO CARMO CAMPOS.
ROLÂNDIA, 25 DE AGOSTO DE 2020.
TERÇA-FEIRA

MATEMÁTICA

1- RESOLVA A TABELA ABAIXO COM CÁLCULO MENTAL:

NÚMERO	MAIS 1	MAIS 2	MAIS 5	10
38				
126				
500				
46				
12				

2 -CLASSIFIQUE OS PRODUTOS DE ACORDO COM A FORMA ADEQUADA DE MEDI-LOS:

REFRIGERANTE- ARROZ- BARBANTE- CAFÉ- ÓLEO- FEIJÃO- CARNE- LEITE- SUCO-

PÃO – TECIDO – DETERGENTE- ELÁSTICO – CORDA – FITA.

LITRO	Kg	METRO

1-

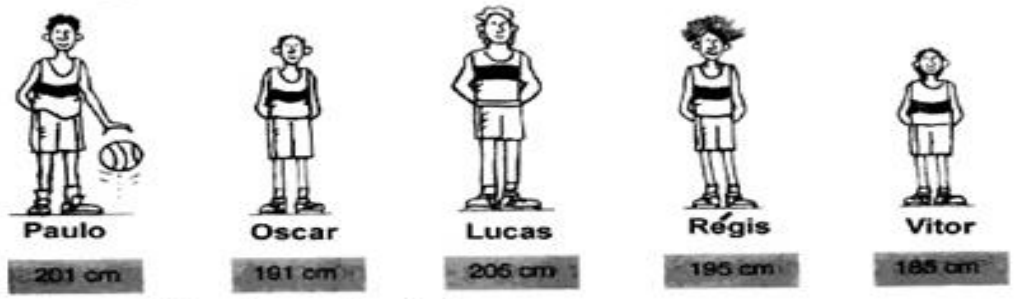

A figura abaixo representa uma equipe de basquete. Embaixo do desenho de cada jogador está seu nome e uma etiqueta com a sua altura, em centímetros. Observe a figura e responda:

a) Qual é o nome do jogador mais alto? _____
b) Qual é o nome do jogador **menor?** _____
c) Qual é a altura do jogador Paulo? _____
d) Qual é a altura do jogador Régis? _____

ESCOLA MUNICIPAL MARIA DO CARMO CAMPOS
ROLÂNDIA, 26 DE AGOSTO DE 2020.
QUARTA-FEIRA

AULAS ESPECÍFICAS: ARTE / EDUCAÇÃO FÍSICA / LÍNGUA INGLESA

ESCOLA MUNICIPAL MARIA DO CARMO CAMPOS.
ROLÂNDIA, 27 DE AGOSTO DE 2020.
QUINTA-FEIRA

MATEMÁTICA / ESTUDOS DA NATUREZA E DASOCIEDADE

1. Observe as figuras e complete as operações:

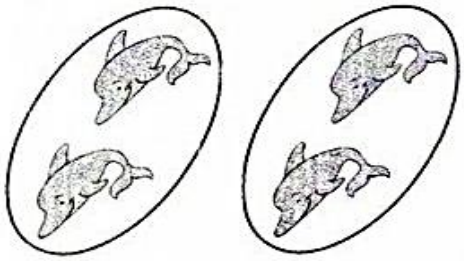

a) 2 + 2 = ... ou 2 x 2 = ...

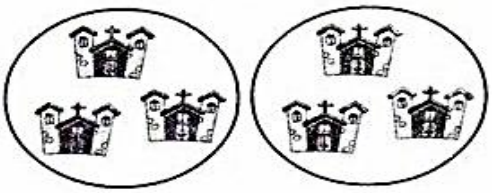

b) 3 + 3 = ... ou 2 x 3 = ...

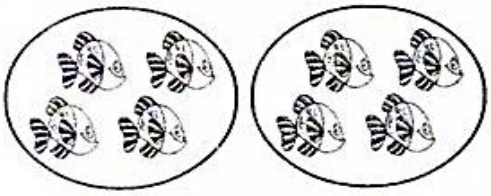

c) 2 x 4 = ...

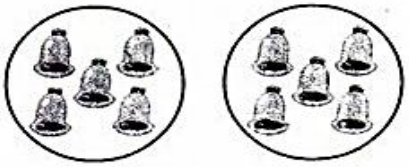

d) 2 x 5 = ...

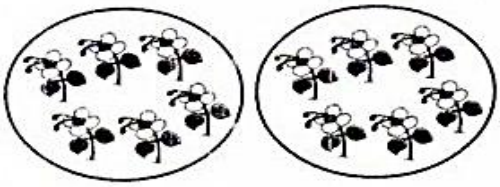

e) 2 x 6 = ...

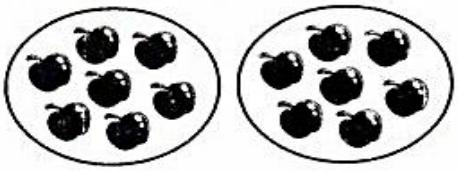

f) 2 x 7 = ...

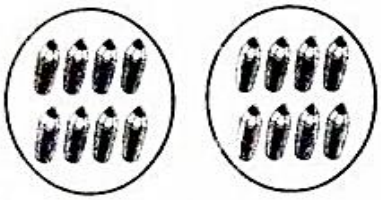

g) 2 x 8 = ...

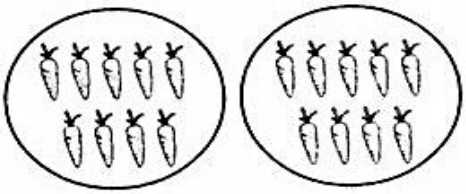

h) 2 x 9 = ...

A CULTURA DO TRIGO

O DESENVOLVIMENTO E O PROGRESSO DA HUMANIDADE ESTÃO INTIMAMENTE LIGADOS À HISTÓRIA DO TRIGO. EM ESCAVAÇÕES ARQUEOLÓGICAS NO SUL DA FRANÇA E NA SUÍÇA, DESCOBRIRAM-SE GRÃOS DE TRIGO FOSSILIZADOS JUNTO A OSSOS HUMANOS. ESSES ACHADOS E MUITOS OUTROS PROVAM QUE, JÁ EM TEMPOS PRÉ-HISTÓRICOS, O TRIGO ERA UM ALIMENTO BÁSICO DO HOMEM.

A UTILIZAÇÃO DO TRIGO COMEÇOU QUANDO, EM ALGUMAS REGIÕES DO MUNDO, O HOMEM DEIXOU DE SER O NÔMADE QUE COLHIA OS VEGETAIS À MEDIDA QUE OS ENCONTRAVA, PASSANDO AO PLANTIO ORDENADO DE CEREAIS. ACREDITA-SE QUE AS CIVILIZAÇÕES E O CULTIVO DE GRÃOS SURGIRAM QUASE AO MESMO TEMPO, E TALVEZ UM EM DECORRÊNCIA DO OUTRO. […]

VOCÊ SABE PARA QUE O TRIGO SERVE? JÁ OBSERVOU UMA PLANTAÇÃO DE TRIGO? CONTE AQUI:

_____

_____

_____

ESCOLA MUNICIPAL MARIA DO CARMO CAMPOS.
ROLÂNDIA, 28 DE AGOSTO DE 2020.
SEXTA-FEIRA

ESTUDOS DA NATUREZA E SOCIEDADE

A CULTURA DA CANA-DE AÇÚCAR

A cultura da cana-de-açúcar foi iniciada no Brasil em 1532 e teve grande importância já que o açúcar se tornava o principal produto de exportação brasileira.

Inicialmente, a cachaça era uma bebida fermentada a partir da espuma que boiava nos tachos onde o suco da cana era fervido para a fabricação do açúcar.

Para purificá-lo, a espuma era retirada e servida aos animais com o nome de cagaça.

A evolução de cagaça para cachaça não demorou, pois quando recolhida em potes, fermentava ganhando teores alcoólicos.

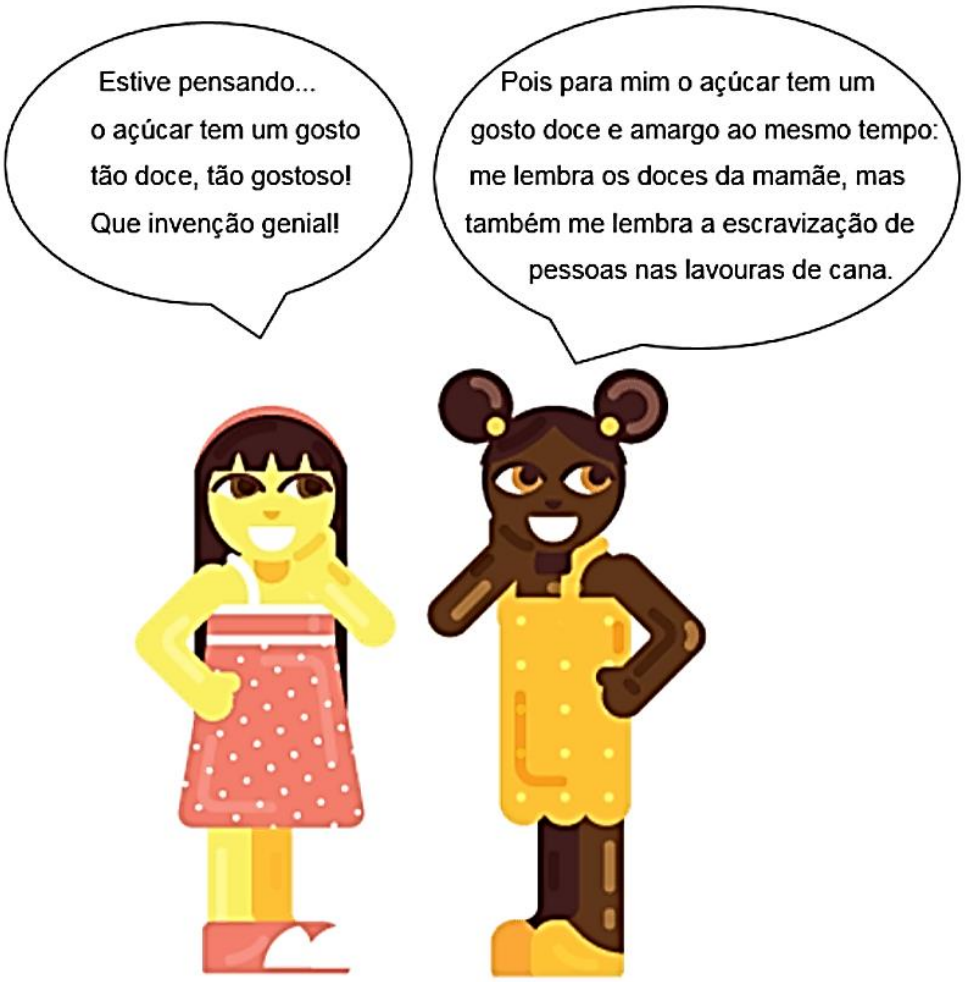

PARA REFLETIR:

- SOBRE O QUE AS MENINAS ESTÃO CONVERSANDO?
- POR QUE PARA UMA DELAS O AÇÚCAR TEM UM “GOSTO AMARGO”?
- DE QUE ESCRAVIZAÇÃO A MENINA ESTÁ FALANDO?
- CADA UM DE VOCÊS JÁ PAROU PARA PENSAR QUANTA HISTÓRIA PODE TER POR TRÁS DE UM ALIMENTO?

COMPLETE AS PALAVRAS COM AS VOGAIS QUE FALTAM :

C __ N ___ 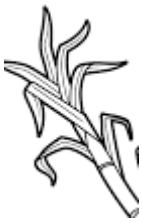

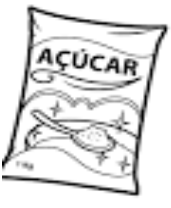

__Ç___C ___R